Haryana Biggest Talent Search Exam

HBTSE

RAAH GROUP®

Head Office : 28-A, IIIrd Floor, Gali No. 11, Pratap Nagar, Mayur Vihar-1, Delhi-91

पूर्णांक : 100
Total Marks : 100

सीनियर वर्ग / Senior Group

समय : 1 घण्टा
Time : 1 Hrs.

कक्षा : 11-12 **Class : 11-12**

प्रश्न-पत्र कोड : **D**

Booklet Code : D

Candidate Name.....Date of Birth..... Exam. Date.....

Father Name .....

School Name .....

Class.....Class Roll No. .....Distt. .....

Exam. Centre.....

निर्देश / INSTRUCTIONS

नोट : निर्देशों का अनुपालन अत्यन्त आवश्यक है।

1. सभी प्रश्न अनिवार्य है।
2. उत्तर पुस्तिका (OMR Sheet) में कटिंग वर्जित है।
3. अपने उत्तर अंकित करने के लिए केवल नीली या काली स्याही वाले बॉल पॉईन्ट पेन का ही प्रयोग करें। अन्य सभी रंग प्रतिबन्धित है। पेन्सिल का प्रयोग नहीं करें।
4. गलत जवाब होने पर नेगेटिव मार्किंग होगी। प्रत्येक गलत उत्तर के लिए 0.25 अंक कम किये जाएंगे।
5. बहुविकल्पीय प्रश्नों में दिए गए चार विकल्पों में से सबसे सही उत्तर चुन कर, उत्तर पत्र में उसी प्रश्न के सम्मुख बने गोलों में उचित स्थान पर अंकित करें।
6. इस उत्तर पत्र में उचित स्थान के अतिरिक्त किसी भी स्थान पर न लिखें, अन्यथा उत्तर पत्र अमान्य कर दिया जाएगा।
7. प्रतिरूपण/ अनुचित तरीका अपनाने वाले विद्यार्थियों को आजीवन के लिए बहिष्कृत कर दिया जाएगा।
8. परीक्षा कक्ष छोड़ने से पहले यह OMR Sheet/उत्तर पुस्तिका कक्ष निरीक्षक को अवश्य लौटा दें।

Note : Strict compliance of Instructions is essential.

1. All Questions are Compulsory.
2. Overwriting in Answer sheet in not allowed
3. Please use only BLUE OR BLACK BALL POINT PEN to mark your answers. Pens with any other colours are Prohibited. Do not use Pencil.
4. There will be negative marking of 0.25 for each wrong Answer.
5. While Answering, choose the best alternative from Objective Type (M.C.Q.) the four choices given below the question and mark the same in corresponding circle in your Answer Sheet.
6. Please do not write or mark on this Question Paper outside the demarcated areas. It may invalidate your answer sheet.
7. Impersonation cases/ malpractice will be debarred for life.
8. Please hand over the Answer Sheet (OMR Sheet) Invigilator/ Examinar before leaving the examination hall.

नोट : इस पुस्तिका की सील तब तक न खोलें जब तक कहा न जाए।

Auth. Sign.

Sign. of Examinar

HARYANA BIGGEST TALENT SEARCH EXAM

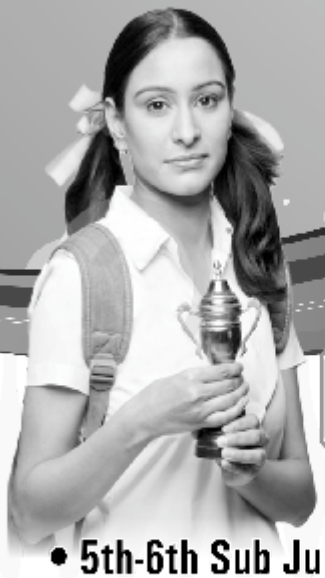

1st Prize ₹11000x3

HBTSE

2nd Prize ₹5100x3 | 3rd Prize ₹3100x3 | 4th Prize ₹2100x3 | 5th Prize ₹1100x3

- 5th-6th Sub Junior
- 9th-10th Junior
- 7th-8th Sub Junior
- 11th-12th Senior*

100/Mcq. 1Hrs.

2000 Prizes

Registration Fees ₹ 130 PER STUDENT

GO THROUGH YOUR BOOKS AND GET ATTRACTIVE PRIZE

ABOUT EXAMINATION

Exam Based on School Text Books

Question Paper Pattern 5th to 10th

HINDI-15	ENGLISH-15	COMPUTER KNOWLEDGE-05
MATH-15	SCIENCE-15	GENERAL KNOWLEDGE-35*

Question Paper Pattern +1/+2

Hindi-25, English-25, Computer-05,
Mental Ability-10, General Awareness-35*

*(History & Civies, Political Science, Indian Constitution, Economics, Commerce, Social Science, Traffic Rules, Mental Ability, Current Affairs, Sports, Awareness on Haryana/India)

PRESENTED BY : **RAAH GROUP®**

Website : www.raahgroupindia.com

Email:- raahgroup@gmail.com, hindustannewsagency@gmail.com

www.facebook.com/raahgroupindia

Head Office : 28-A, IIIrd Floor, Gali No. 11, Pratap Nagar, Mayur Vihar-1, Delhi-91

Haryana Office : Selpar Sadan, Talwandi Rana, Hisar (Haryana)

Helpline No: 9896999911, 9416485219

GENERAL KNOWLEDGE

1. लोकसभा सदस्य की कार्य अवधि है –
(A) 4 वर्ष (B) 5 वर्ष
(C) 6 वर्ष (D) 3 वर्ष

2. लोक सभा चुनाव में भाग लेने की न्यूनतम आयु है –
(A) 25 वर्ष (B) 21 वर्ष
(C) 18 वर्ष (D) 35 वर्ष

3. मुख्यमन्त्री की स्थिति है –
(A) प्रधानमन्त्री के सम्मान।
(B) राष्ट्रपति से मिलती जुलती।
(C) प्रधानमन्त्री और राष्ट्रपति से मिलती जुलती।
(D) संवैधानिक नही।

4. हरियाणा में लोकसभा की कितनी सीटें है?
(A) 05 (B) 90
(C) 10 (D) 21

5. ट्रैफिक नियमानुसार किस संकेत का अर्थ हार्न बजाना अनिवार्य है ?
(A) 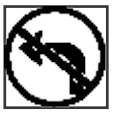 (B) 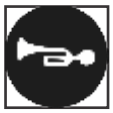
(C) 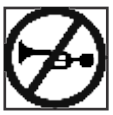 (D) 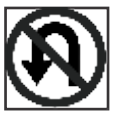

6. भारी वाहन वर्जित के लिए किस संकेत का उपयोग होगा ?
(A) 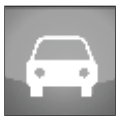 (B) 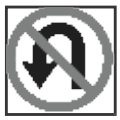
(C) 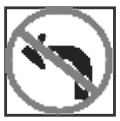 (D) 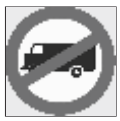

7. भारत के नए विदेश सचिव कौन बने हैं?
(A) अजय मिश्रा (B) अजीत देवल
(C) प्रकाश मिश्र (D) एस. जयशंकर

8. भारत में योजना आयोग का गठन किस वर्ष किया गया था ?
(A) 1942 (B) 1947
(C) 1950 (D) 1955

9. वर्तमान में हरियाणा राज्य महिला आयोग की अध्यक्षा हैं–
(A) सुशीला शर्मा (B) शीला भ्याण
(C) कमलेश पांचाल (D) इनमें से कोई नही

1. **The members of Lok Sabha hold office for a term of –**
(A) 4 years (B) 5 years
(C) 6 years (D) 3 years

2. **The minimum age to qualify for election to the Lok Sabha is –**
(A) 25 years (B) 21 years
(C) 18 years (D) 35 years

3. **The position of a chief minister is**
(A) similar to that of the prime minister.
(B) identical to that of the president.
(C) a combination of the position of the prime minister and president.
(D) not constitutional.

4. **How many Lok Sabha seats belongs to Haryana?**
(A) 05 (B) 90
(C) 10 (D) 21

5. **Which signal is meant for Horn is compulsory according to Road Traffic Rules?**
(A) 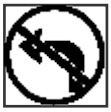 (B) 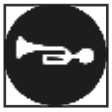
(C) 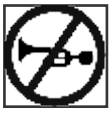 (D) 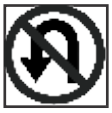

6. **Which of the following sign is used for Heavy Vehicle Prohibited?**
(A) 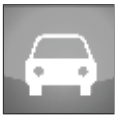 (B) 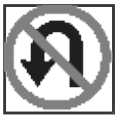
(C) 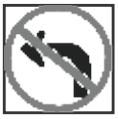 (D) 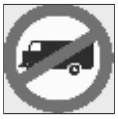

7. **Who is new Foreign Secretary of India?**
(A) Ajay Mishra (B) Ajit Deol
(C) Parkash Mishra (D) S. Jaishankar

8. **When was planning commission established in India?**
(A) 1942 (B) 1947
(C) 1950 (D) 1955

9. **Who is president of Haryana Rajya Mahila Ayog in present?**
(A) Sushila Sharma (B) Sheela Bhayan
(C) Kamlesh Panchal (D) None of these

10. निम्न में से कौन-सी ट्राफी/कप फुटबॉल से सम्बन्धित है?
(A) डेविस कप (B) चैम्पियन कप
(C) लॉन टेनिस (D) टेबल टेनिस

11. हाल ही में किसका सफल परीक्षण हुआ है ?
(A) अग्नि-5 (B) अग्नि-4
(C) अग्नि-2 (D) अग्नि-3

12. देश का सबसे प्राचीन अर्ध-सैनिक बल है -
(A) सीमा सुरक्षा बल (B) असम राइफल्स
(C) इण्डो तिब्बत सीमा बल (D) तट रक्षक

13. धरती का कितने प्रतिशत भाग भारत से ढका है ?
(A) 2.4 % (B) 3.4 %
(C) 4.4 % (D) 5.4 %

14. भारत के किस राज्य में सर्वाधिक क्षेत्र जंगल से ढका है -
(A) अरूणाचल प्रदेश (B) हरियाणा
(C) मध्य प्रदेश (D) असम

15. रिलायन्स द्वारा स्थापित निजी क्षेत्र की एकमात्र रिफानरी लिमिटेड स्थापित है -
(A) गुवाहटी (B) जामनगर
(C) मुम्बई (D) चैन्नई

16. भारत में सर्वाधिक बोई जाने वाली खाद्य फसल है -
(A) जई मक्का (B) ज्वार-बाजरा
(C) चावल (D) गेँहू

17. भारत का सबसे अधिक जनसंख्या घनत्व वाला केन्द्र शासित प्रदेश है -
(A) पांडिचेरी (B) लक्षद्वीप
(C) दिल्ली (D) चण्डीगढ़

18. भारत का सबसे प्राचीन पर्वत है-
(A) अरावली (B) विध्यांचल
(C) सतपुड़ा (D) नीलगिरी पहाड़ी

19. एक कम्पनी की बैंलेस सीटों में कौन-सी चीजें नही होती ?
(A) संग्रहित कच्चे माल की कीमत
(B) कुल जारी धन
(C) कम्पनी उत्पाद बिक्री से प्राप्त लाभ
(D) बैंक में जमा नकद राशि

20. किसी देश की आमदनी में अप्रत्यक्ष करों का योगदान होता है-
(A) 70 प्रतिशत (B) 75 प्रतिशत
(C) 80 प्रतिशत (D) 86 प्रतिशत

10. **Which of the following cup/trophy is associated with football?**
(A) Davis Cup (B) Champions trophy
(C) Lawn Tennis (D) Table Tennis

11. **Which one is launched successfully recently?**
(A) Agni-5 (B) Agni-4
(C) Agni-2 (D) Agni-3

12. **Which is the oldest paramilitary force in the country?**
(A) Border Security Force (BSF) (B) Assam Rifles
(C) Indo-Tibetan Border Police (ITBP) (D) Coast Guard

13. **The percentage of earth surface covered by India is**
(A) 2.4 % (B) 3.4 %
(C) 4.4 % (D) 5.4 %

14. **The state having a largest area of forest cover in India is –**
(A) Arunachal Pradesh (B) Haryana
(C) Madhya Pradesh (D) Assam

15. **The only private sector refinery set up by Reliance Petroleum Ltd. is located at –**
(A) Guwahati (B) Jamnagar
(C) Mumbai (D) Chennai

16. **Which of the following food grain crop occupies the largest part of the cropped area in India?**
(A) Barley and maize (B) Jowar and bajra
(C) Rice (D) Wheat

17. **Which of the following union territories of India has the highest density of population per sq km?**
(A) Pondicherry (B) Lakshadweep
(C) Delhi (D) Chandigarh

18. **The oldest mountains in India are –**
(A) Aravali (B) Vindhya
(C) Satpura (D) Nilgiri hills

19. **Which of the following items would not appear in a company's balance sheet?**
(A) Value of stocks of raw materials held
(B) Total issued capital
(C) Revenue from sales of the company's product
(D) Cash held at the bank

20. **The contribution of indirect taxes in the country's revenue is approximately –**
(A) 70 percent (B) 75 percent
(C) 80 percent (D) 86 percent

21. निम्न में से पैन्सिल में प्रयुक्त होता है –
(A) ग्रेफाईट (B) सिलिकॉन
(C) चारकोल (D) फॉस्फोरस

22. डेसीबल मापने की ईकाई है –
(A) प्रकाश की गति (B) रेडियो तरंग बारम्बरता
(C) ध्वनि की सघनता मात्रा (D) उष्मा की सघनता

23. प्रसिद्ध पुस्तक आनन्द मठ किसने लिखी है ?
(A) सरोजिनी नायडू (B) बंकिम चन्द्र चटर्जी
(C) श्री अरबिन्दो (D) रविन्द्र नाथ टैगोर

24. कार्यक्षेत्र के आधार पर निम्न में से कौन-सा चित्र दूसरों से भिन्न है?
(A) 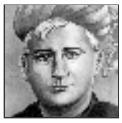 (B) 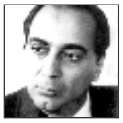
(C) 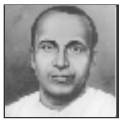 (D) 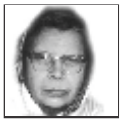

25. निम्न में से कौन-सी ईमारत का संबंध दिल्ली से नही है ?
(A) 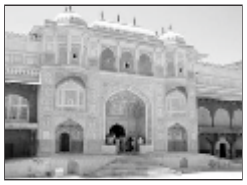 (B) 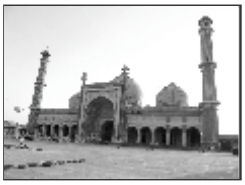
(C) 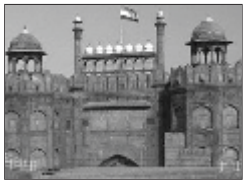 (D) 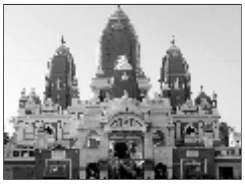

26. विश्व पर्यावरण दिवस कब मनाया जाता है?
(A) 7 अप्रैल (B) 5 जून
(C) 6 अगस्त (D) 16 जून

27. भारत का राष्ट्रीय गीत किसने लिखा –
(A) रविन्द्र नाथ टैगोर (B) बंकिम चन्द्र एटर्जी
(C) ईकबाल (D) जयशंकर प्रसाद

28. पहली बार दिल्ली में एशियन गेम्स कब हुए ?
(A) 1951 (B) 1963
(C) 1971 (D) 1982

29. केरल की राजकीय भाषा कौन-सी है?
(A) कन्नड (B) तमिल
(C) मलयालम (D) तेलगु

21. **Which of the following is used in pencils?**
(A) Graphite (B) Silicon
(C) Charcoal (D) Phosphorous

22. **Decibel is the unit for**
(A) speed of light (B) radio wave frequency
(C) intensity of sound (D) intensity of heat

23. **The famous book 'Anandmath' was authored by**
(A) Sarojini Naidu (B) B. C. Chattarji
(C) Sri Aurobindo (D) Rabindrnath Tagore

24. **Which picture is different according is working field?**
(A) 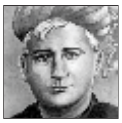 (B) 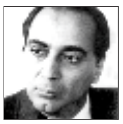
(C) 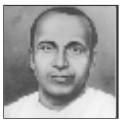 (D) 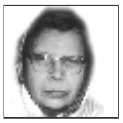

25. **Which building does not belong to Delhi?**
(A) 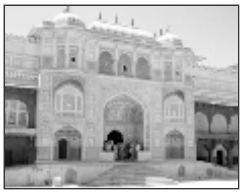 (B) 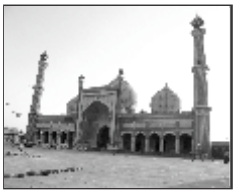
(C) 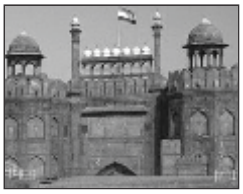 (D) 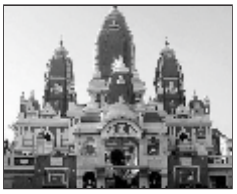

26. **The World Environment Day is celebrated on–**
(A) April 7 (B) June 5
(C) August 6 (D) June 16

27. **The National Song of India was composed by**
(A) Ravindranath Tagore (B) B. C. Chattarji
(C) Iqbal (D) Jai Shankar Prasad

28. **The Asian Games were held in Delhi for the first time in?**
(A) 1951 (B) 1963
(C) 1971 (D) 1982

29. **Official Language of Kerla is –**
(A) Kannad (B) Tamil
(C) Malyalam (D) Telugu

30. निम्न में से किस राज्य का अपना संविधान है?
(A) मेघालय (B) गोवा
(C) जम्मू-कश्मीर (D) असम

31. दिल्ली विधानसभा चुनाव में सर्वाधिक सीट किस दल को मिली हैं?
(A) भाजपा (B) आप
(C) कांग्रेस (D) इनेलो

32. वर्तमान में हरियाणा प्रदेश के वित्तमंत्री है -
(A) मनोहर लाल खट्टर (B) कैप्टन अभिमन्यु
(C) प्रो. रामबिलास शर्मा (D) इनमें से कोई नही

33. मच्छर-क्वाइल में प्रयोग होने वाले पाइरेथ्रिन प्राप्त होता है -
(A) एक कवक से (B) एक बीजीय पौधे से
(C) एक कीट से (D) एक जीवाणु से

34. 'सूरजकुण्ड क्राप्ट मेला' आयोजित होता है-
(A) फतेहाबाद में (B) जींद में
(C) फरीदाबाद में (D) रोहतक में

35. निम्न में से कौन-सा युग्म सही नही है?
(A) कंलिग पुरस्कार : UNESCO द्वारा विज्ञान को लोकप्रिय बनाने के लिए
(B) बोरलॉग पुरस्कार : कृषि
(C) जेसी ऑवन ग्लोबल पुरस्कार : खेल
(D) डेविड कोहेन पुरस्कार : शान्ति

30. **Which state has its own constitution?**
(A) Meghalya (B) Goa
(C) Jammu-Kashmir (D) Assam

31. **Which party won maximum number of seats in parliamentary election?**
(A) BJP (B) AAP
(C) Congress (D) INLD

32. **Who is finance minister of Haryana at present?**
(A) M. L. Khatter (B) Capt. Abhimanyu
(C) Prof. Rambilas Sharma (D) None of these

33. **Pyrethrin is obtained form –**
(A) An Algae (B) A Seed Plant
(C) An Insect (D) A Germ

34. **Where Suraj Craft Fair is organised ?**
(A) Fatehabad (B) Jind
(C) Faridabad (D) Rohtak

35. **Which is not suitable match among below given**
(A) Kalinga Award : By UNESCO to make science popular
(B) Borlog Award : Agriculture
(C) J. C. Ovan Global Award : Sports
(D) Devid Kohen Award : Peace

हिन्दी

36. भाषा की मूलभूत इकाई कौन-सी है ?
(A) शब्द (B) ध्वनि चिह्न
(C) भाव (D) वाक्य

37. व्युत्पत्ति के आधार पर शब्द के भेद है -
(A) रूढ़ि (B) यौगिक
(C) योगरूढ़ि (D) उपरोक्त सभी

38. 'बंधुत्व' किस प्रकार की संज्ञा है?
(A) जातिवाचक संज्ञा (B) भाववाचक संज्ञा
(C) व्यक्तिवाचक संज्ञा (D) इनमें से कोई नहीं

39. निम्न में से सही शब्द का चयन करें -
(A) अर्धांगिनी (B) एतिहासिक
(C) परम्परागत (D) पूज्यनीय

40. 'आरोग्य' का पर्यायवाची शब्द है?
(A) बीमार (B) अशान्त
(C) नीरोग (D) इनमें से कोई नही

41. 'आसक्त' किसका विलोम शब्द है?
(A) आश्रित (B) घृणा
(C) निन्दा (D) विरक्त

42. 'धन को व्यर्थ खर्च करने वाला' वाक्यांश के लिए एक शब्द है-
(A) व्ययी (B) धनिक
(C) मितव्ययी (D) अपव्ययी

43. 'अत्याधुनिक' में कौन-सा उपसर्ग है?
(A) अ (B) अति
(C) अप (D) अव

44. 'षडयंत्र' का सन्धि विच्छेद है -
(A) षट् + यंत्र (B) षड् + यंत्र
(C) षट् + यत्रं (D) षड + यत्र

45. 'राजभाषा' में कौन-सा समास है?
(A) अव्ययीभाव समास (B) द्विगु समास
(C) द्वन्द्व समास (D) तत्पुरूष समास

46. कौन से अलंकार में दो वस्तुओं के बीच समानता का भाव व्यक्त किया जाता है?
(A) उपमा अलंकार (B) रूपक अलंकार
(C) अनुप्रास अलंकार (D) यमक अलंकार

47. 'वाच्य' के कितने भेद हैं?
(A) 4 (B) 3
(C) 2 (D) 1

48. 'हाथ मलना' मुहावरे का अर्थ है –
(A) मैल उतारना (B) सर्दी हटाना
(C) पछताना (D) योग करना

49. 'ट' शब्द का उच्चारण स्थान है –
(A) कण्ठ (B) तालु
(C) मुर्धा (D) ओष्ठ

50. 'तरनी तनूजा तट तमाल तरूवर बहु छाए' में कौन-सा अलंकार है?
(A) यमक (B) अनुप्रास
(C) रूपक (D) उत्प्रेक्षा

51. अस्वस्थ होने के कारण उसे 'चिकित्सालय' भेजा गया, में रेखाकिंत शब्द है?
(A) वृद्धि सन्धि (B) अयादि सन्धि
(C) विसर्ग सन्धि (D) स्वर (दीर्घ) सन्धि

52. 'अग्नि' शब्द किस वर्ग का है –
(A) तत्सम् (B) तद्भव
(C) देशज (D) इनमें से कोई नहीं

53. विशेषण किसकी विशेषता बताता है?
(A) संज्ञा की (B) सर्वनाम की
(C) उपरोक्त दोनों (D) क्रिया की

54. 'सदाचार' में कौन-सा उपसर्ग है?
(A) स (B) सत्
(C) सदा (D) आर

55. दो या दो से अधिक पदों के संयोग से बना पद कहलाता है?
(A) शब्द (B) सन्धि
(C) समास (D) इनमें से कोई नही

56. निम्नलिखित शब्दों में कौन-सा शब्द अविकारी है?
(A) घोड़ा (B) आजकल
(C) संकेत (D) नदी

57. 'वर्ण' शब्द के लिए अनेकार्थक शब्द-युग्म चुनिए –
(A) अक्षर, भाषा (B) रंग, विरोध
(C) रंग, जाति (D) अक्षर, पद

58. निम्न में से कौन से शब्द का सम्बन्ध परिभाषा वाचक विशेषण से है?
(A) फिर (B) समीप
(C) केवल (D) निषेध

59. 'वह कल आगरा जाएगा' में सर्वनाम है –
(A) वह (B) कल
(C) आगरा (D) जाएगा

60. निम्न में से द्विगु समास है –
(A) त्रिभुज (B) चौराहा
(C) दशानन (D) उपरोक्त सभी

ENGLISH

❖ **Read the following passage and answer the question given at the end :**

Speech is great blessings but it can also be great curse, for while it helps us to make our intentions and desires known to our fellows, it can also if we use it carelessly, make our attitude completely misunderstood. A slip of the tongue, the use of unusual word, or of an ambiguous word, and so on, may create an enemy where we had hoped to win a friend. Again, different classes of people use different vocabularies, and the ordinary speech of an educated may strike an uneducated listener as pompous. Unwittingly, we may use a word which bears a different meaning to our listener from what it does to men of our own class. Thus speech is not a gift to use lightly without thought, but one which demands careful handling. Only a fool will express himself alike to all kinds and conditions to men.

61. The best way to win a friend is to avoid
(A) irony in speech (B) pompousity in speech
(C) verbosity in speech (D) ambiguity in speech

62. While talking to an uneducated person, we should use
(A) ordinary speech (B) his vocabulary
(C) simple words (D) polite language

63. If one used the same style of language with everyone, one would sound
(A) flat (B) boring
(C) foolish (D) democratic

(64) A 'slip of the tongue' means something said
(A) wrongly by choice (B) unintentionally

(C) without giving proper thought
(D) to hurt another person

65. Speech can be curse, because it can
(A) hurt others (B) lead to carelessness
(C) create misunderstanding (D) reveal our intentions

❖ **Find the correctly spelt words**

66. (solve as per the direction given above)
(A) Efficient (B) Treatmeant
(C) Beterment (D) Employd

67. (solve as per the direction given above)
(A) Pessenger (B) Passenger
(C) Pasanger (D) Pesanger

❖ **Synonyms**

68. ALERT
(A) Energetic (B) Observant
(C) Intelligent (D) Watchful

69. BRIEF
(A) Limited (B) Small
(C) Little (D) Short

❖ **Antonyms**

70. ARTIFICIAL
(A) Red (B) Natural
(C) Truthful (D) Solid

71. FRESH
(A) Faulty (B) Sluggish
(C) Disgraceful (D) Stale

❖ **In the questions below the sentences have been given in Active/Passive voice. From the given alternatives, choose the one which best expresses the given sentence in Passive/Active voice.**

72. Darjeeling grows tea.
(A) Tea is being grown in Darjeeling.
(B) Let the tea be grown in Darjeeling.
(C) Tea is grown in Darjeeling.
(D) Tea grows in Darjeeling.

73. They have built a perfect dam across the river.
(A) Across the river a perfect dam was built.
(B) A perfect dam has been built by them across the river.
(C) A perfect dam should have been built by them.
(D) Across the river was a perfect dam.

❖ **Complete the following sentences using appropriate articles. In some cases, no articles are needed.**

74. This book has won ..... Booker prize.
(A) a (B) an
(C) the (D) None of these

75. Gold is ..... precious metal.
(A) a (B) an
(C) the (D) None of these

76. I like to watch ..... football.
(A) a (B) an
(C) the (D) None of these

❖ **Complete the following sentences using an appropriate preposition.**

77. He is not qualified ..... the post.
(A) for (B) to
(C) with D) None Of these

78. There are several benefits ..... traveling alone.
(A) for (B) to
(C) of (D) None Of these

❖ **Find the correctly spelt words.**

79. (solve as per the direction given above)
(A) Efficient (B) Treatmeant
(C) Beterment (D)Employd

80. (solve as per the direction given above)
(A) Foreign (B) Foreine
(C) Fariegn (D) Forein

❖ **Pick out the most effective word(s) from the given words to fill in the blank to make the sentence meaningfully complete.**

81. Catching the earlier train will give us the ..... to do some shopping.
(A) chance (B) luck
(C) possibility (D) occasion

82. Success in Raah Group examination HBTSE depends ..... hard work alone.
(A) at (B) over
(C) for (D) on

83. My uncle decided to take ..... and my sister to the market.
(A) I (B) mine
(C) me (D) myself

GENERAL KNOWLEDGE

❖ **In each question below, there is a sentence of which some parts have been jumbled up. Rearrange these parts which are labelled P, Q, R and S to produce the correct sentence. Choose the proper sequence.**

84. I was
P : and stay fro few days in Delhi
Q : when my father told me
R : very excited
S : that I could go with him

(A) PQRS (B) RQSP
(C) QRSP (D) SPQR

❖ **Pick out the most effective word(s) from the given words to fill in the blank to make the sentence meaningfully.**

85. Rohan and Rohit are twin brothers, but they do not look .....

(A) unique (B) different
(C) likely (D) alike

COMPUTER

86. सी.पी.यू. का मुख्य कार्य है –
(A) भविष्य प्रयोग के लिए डाटा/सूचनाएँ संग्रह करना।
(B) प्रोग्राम निर्देश मानना।
(C) उपरोक्त दोनों।
(D) डाटा व सूचनाओं को प्रेषित करना।

87. तुम्हारे घर के कम्प्यूटर व लोकल आई एस पी के सम्बन्ध को कहते है?
(A) होम स्ट्रेच (B) लास्ट माईल
(C) बैकबोन (D) होम पेज

88. कम्प्यूटर का कौन-सा भाग अनिवार्य नही है?
(A) 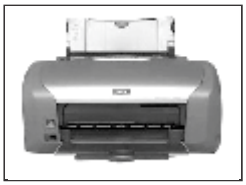
(B) 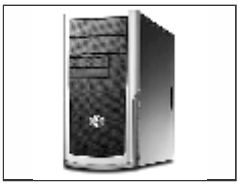
(C) 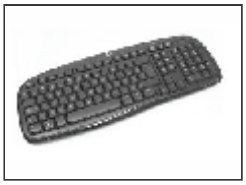
(D) 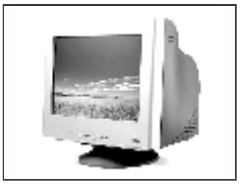

89. निम्न में से कौन-सी संग्रहण डिवाइस है?
(A) टेपस (B) डी वी डी
(C) मैगनेटिक डिस्क (D) उपरोक्त सभी

90. हार्डवेयर की तरह स्थायी प्रोग्राम जो रेम में एकत्रित होते हैं, उन्हें कहते है?
(A) सॉफ्टवेयर (B) हार्डवेयर
(C) सर्विसिज (D) फर्मवेयर

86. The main job of CPU is to -
(A) Store data/information for future use
(B) carry out program instructions
(C) Both (A) and (B)
(D) Process data and information

87. The connection between your computer at home and your local ISP is called ?
(A) The home Stretch
(B) The last mile
(C) The backbone
(D) The home page

88. Which part of computer is not important?
(A) 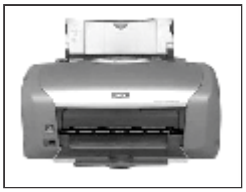
(B) 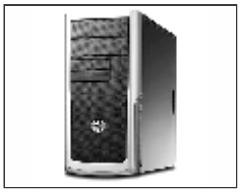
(C) 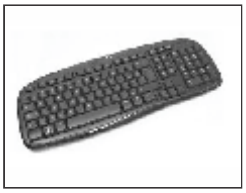
(D) 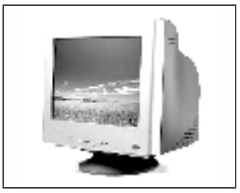

89. Which of the following is an example of storage devices?
(A) Tapes (B) DVDs
(C) Magnetic disks (D) All of these

90. The programs which are as permanent as hardware and stored in RAM is known as?
(A) Software (B) Hardware
(C) Services (D) Firmware

Mental Ability

❖ निम्न में से पहले का जो सम्बन्ध दूसरे से है, तीसरे का वही सम्बन्ध किस से होगा ?

91. गाय : बछड़ा :: शेरनी : ?
(A) शेर (B) शेरू
(C) पिल्ला (D) शावक

92. बिल्ली : म्याँऊ :: घोड़ा : ?
(A) रेंगना (B) हिनहिनाना
(C) दौड़ना (D) दहाड़ना

93. अज्ञान : शिक्षा :: रोग : ?
(A) अस्पताल (B) परिचारिका
(C) चिकित्सक (D) औषधि

94. मोटरकार : गैराज :: वायुयान : ?
(A) गोदी (B) अड्डा
(C) हैंगर (D) वर्कशॉप

95. टका : बांग्लादेश :: येन : ?
(A) भारत (B) चीन
(C) जापान (D) म्यांमार

❖ निम्नलिखित आकृतियों में से प्रश्न आकृति का एक भाग अपूर्ण है, उत्तर आकृत्तियों में से ऐसी आकृति का चयन करें, जो प्रश्न आकृति को पूर्ण करती हो।

96.

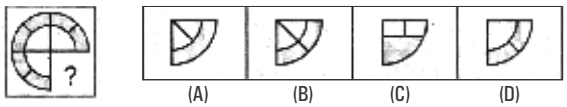

प्रश्न आकृति उत्तर आकृतियां

(A) (B) (C) (D)

97.

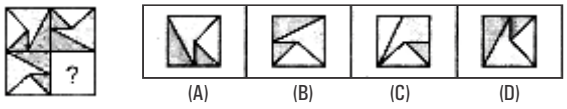

प्रश्न आकृति उत्तर आकृतियां

(A) (B) (C) (D)

98.

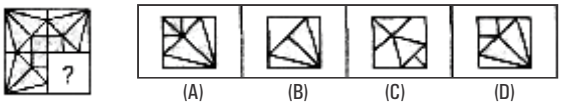

प्रश्न आकृति उत्तर आकृतियां

(A) (B) (C) (D)

99.

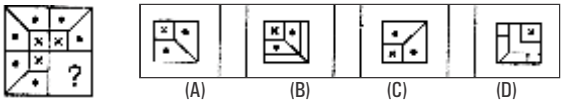

प्रश्न आकृति उत्तर आकृतियां

(A) (B) (C) (D)

100.

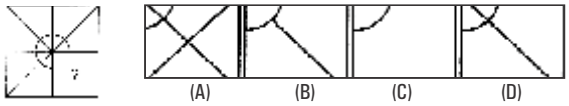

प्रश्न आकृति उत्तर आकृतियां

(A) (B) (C) (D)

❖ First is related to second in same way, what third is related to –

91. Cow : Calf :: Lioness : ?
(A) Lion (B) Sheru
(C) Puppy (D) Cub

92. Cat : Mew :: Horse : ?
(A) Cow (B) Hyena
(C) Run (D) Roar

93. Ignorance : Education :: Disease : ?
(A) Hospital (B) Nurse
(C) Doctor (D) Medicine

94. Motor Car : Garage :: Aeroplane : ?
(A) Cap (B) Stand
(C) Hanger (D) Workshop

95. Takka : Bangladesh :: Yen : ?
(A) India (B) China
(C) Japan (D) Myanmar

❖ One part of the following is missing. find the correct one from the answer question.

96.

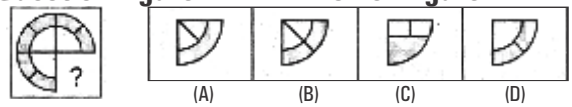

Question Figure Answer Figure

(A) (B) (C) (D)

97.

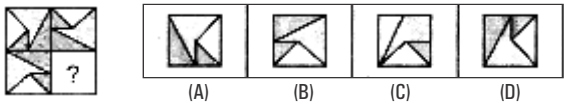

Question Figure Answer Figure

(A) (B) (C) (D)

98.

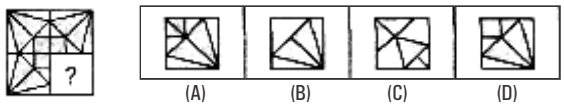

Question Figure Answer Figure

(A) (B) (C) (D)

99.

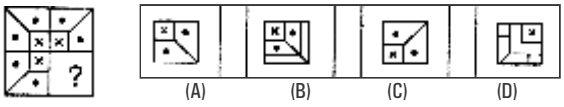

Question Figure Answer Figure

(A) (B) (C) (D)

100.

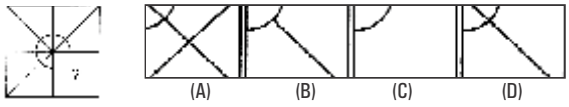

Question Figure Answer Figure

(A) (B) (C) (D)

Rough Work / रफ कार्य

National Biggest Talent Search Exam

HBTSE

MANNER IN WHICH ANSWERS ARE TO BE GIVEN / उत्तर देने की विधि

निर्देश : प्रत्येक प्रश्न अथवा प्रत्येक अधूरे कथन के बाद चार उत्तर अथवा पूरक कथन-सुझाए गए हैं। प्रत्येक दशा में आपको किसी एक को चुनना है जो प्रश्न का सही उत्तर दे अथवा कथन को पूरा करे और आपको उत्तर-पत्रिका में उपयुक्त अण्डाकार खाने A, B, C, या D को काले/नीले बॉल-पॉइंट पेन से काला/ नीला ( ) करना अनिवार्य है।

उदाहरण :

प्रश्न सं. '1' निम्न में से कौन-सी वस्तु लकड़ी से नहीं बनती है?

(A) मेज (B) बैट (C) बैल्ट (D) दरवाजा

स्पष्टीकरण : उपरोक्त उदाहरण में चार विकल्पों में से सही विकल्प बैल्ट है। इसलिए प्रशन सं. '1' का सही उत्तर 'C' विकल्प होगा। जिसे उत्तर पुस्तिका में दिये गए कॉलम 'C' के अण्डाकार खाने को काले/नीले बॉल पॉइंट पेन से काला/नीला करके उत्तर नीचे बताई गई विधि के अनुसार दिया जाना है।

उदाहरण :

प्रश्न सं. '1' निम्न में से कौन-सी वस्तु लकड़ी से नहीं बनती है?

(A) (B) ● (D)

प्रत्येक प्रश्न का केवल एक ही सही उत्तर है। आपको समुचित कॉलम अर्थात A,B, C या D के अण्डाकार खाने को काला/नीला ( ) करना है। यदि आप किसी प्रश्न के सामने एक से अधिक अण्डाकार खाने को भरेंगे ( ) तो आपका उत्तर गलत माना जाएगा। यदि आप किसी उत्तर को रद्द करना चाहते हैं तो आप उत्तर-पत्रिका के उस अण्डाकार खाने से काले/नीले निशान को पूरी तरह से मिटा दें और तब बदले हुए उत्तर के लिए अण्डाकार खाने को काला/नीला कर दें।

1. इस प्रश्न-पुस्तिका के अन्दर आपको उत्तर अंकित नहीं करने हैं। सभी उत्तर केवल OMR Sheet/ उत्तर पत्रिका में ही दें।
2. प्रश्नों के उत्तर देने से पहले आप इस पुस्तिका की जाँच करके देख लें कि इसमें पूरे पृष्ठ हैं तथा कोई पृष्ठ कम या दोबारा तो नहीं आ गया है। यदि आप इस पुस्तिका में कोई त्रुटि पाएँ, तो तत्काल इसके बदले दूसरी पुस्तिका ले लें।
3. किसी भी रोजगार परक या अन्य प्रतियोगी परीक्षाओं की तरह ही एन.बी.टी.एस.ई./एच.बी.टी.एस.ई. परीक्षा में भी परीक्षा केन्द्रों में मोबाईल फोन तथा बेतार संचार साधन पूरी तरह निषिद्ध हैं। उम्मीदवारों को उनके अपने हित में सलाह दी जाती है कि मोबाईल फोन या किसी अन्य बेतार साधन को स्विच ऑफ करके भी अपने पास न रखें। इस प्रावधान का अनुपालन न करने पर परीक्षा में अनुचित उपायों का प्रयोग माना जाएगा और उनके विरूद्ध कारवाई की जाएगी, उनकी उपस्थिति रद्द कर देने सहित।"

Directions : Each question or incomplete statement is followed by four alternative suggested answers or compleions. In each case, you are required to select the one that correctly answers the questions or completes the statement and blacken [ ] appropriate oval A,B,C or D by **Black/Blue Ball-point pen** against the question concerned in the Answer-Sheet.

Example :

Question No. '1'- Which one is not formed by wood ?

(A) Table (B) Bat (C) Belt (D) Door

Explanation : In the above example, the correct answer is 'Belt' and this answer has been suggested at 'C'. Accordingly, the answer is to be indicated by blackening the oval by Black/Blue Ball-point Pen in column 'C' against Question No. (1) in the manner indicated below :

Question No. '1'- Which one is not formed by wood ?

(A) (B) ● (D)

There is only one correct answer to each question. You should blacken ( ) the oval of the appropriate column, viz., A, B, C or D. If you blacken ( ) more than one oval against any one question, the answer will be reated as wrong. If you wish to cancel any answer, you should completely erase that black mark in the oval in the OMR-Sheet, and then blacken the oval of revised response.

1. You are NOT required to mark your answers in this Booklet. All answers must be indicated in the OMR-Sheet only.
2. Before you start to answer the questions you must check up this booklet and ensure that it contains all the pages and see that no page is missing or repeated. If you find any defect in this booklet, you must get it replaced immediately.
3. "Mobile phones and wireless communication devices are completely banned in the examination halls/rooms. Candidates are advised not to keep mobile phones/any other wireless communication devices to keep mobile phones/any other wireless communication devices which them even switching it off, in their own interest. Falling to comply with this provision will be considered as using unfair means in the examination and action will be taken against them including cancellation of their candidature."

DO NOT OPEN THE SEAL OF THE BOOKLET UNTIL YOU ARE TOLD TO DO SO.

RAAH 012345678112

Haryana Biggest Talent Search Exam

HBTSE

RAAH GROUP®

Head Office : 28-A, IIIrd Floor, Gali No. 11, Pratap Nagar, Mayur Vihar-1, Delhi-91

पूर्णांक : 100
Total Marks : 100

सीनियर वर्ग/ Senior Group

समय : 1 घण्टा
Time : 1 Hrs.

कक्षा : 11–12 **Class : 11-12**

प्रश्न–पत्र कोड : B **Booklet Code : B**

Candidate Name.....Date of Birth..... Exam. Date.....

Father Name .....

School Name .....

Class.....Class Roll No. .....Distt. .....

Exam. Centre.....

निर्देश / INSTRUCTIONS

नोट : निर्देशों का अनुपालन अत्यन्त आवश्यक है।

1. सभी प्रश्न अनिवार्य है।
2. उत्तर पुस्तिका (OMR Sheet) में कटिंग वर्जित है।
3. अपने उत्तर अंकित करने के लिए केवल नीली या काली स्याही वाले बॉल पॉईन्ट पेन का ही प्रयोग करें। अन्य सभी रंग प्रतिबन्धित है। पेन्सिल का प्रयोग नहीं करें।
4. गलत जवाब होने पर नेगेटिव मार्किंग होगी। प्रत्येक गलत उत्तर के लिए 0.25 अंक कम किये जाएंगे।
5. बहुविकल्पीय प्रश्नों में दिए गए चार विकल्पों में से सबसे सही उत्तर चुन कर, उत्तर पत्र में उसी प्रश्न के सम्मुख बने गोलों में उचित स्थान पर अंकित करें।
6. इस उत्तर पत्र में उचित स्थान के अतिरिक्त किसी भी स्थान पर न लिखें, अन्यथा उत्तर पत्र अमान्य कर दिया जाएगा।
7. प्रतिरूपण/ अनुचित तरीका अपनाने वाले विद्यार्थियों को आजीवन के लिए बहिष्कृत कर दिया जाएगा।
8. परीक्षा कक्ष छोड़ने से पहले यह OMR Sheet/उत्तर पुस्तिका कक्ष निरीक्षक को अवश्य लौटा दें।

Note : Strict compliance of Instructions is essential.

1. All Questions are Compulsory.
2. Overwriting in Answer sheet in not allowed
3. Please use only BLUE OR BLACK BALL POINT PEN to mark your answers. Pens with any other colours are Prohibited. Do not use Pencil.
4. There will be negative marking of 0.25 for each wrong Answer.
5. While Answering, choose the best alternative from Objective Type (M.C.Q.) the four choices given below the question and mark the same in corresponding circle in your Answer Sheet.
6. Please do not write or mark on this Question Paper outside the demarcated areas. It may invalidate your answer sheet.
7. Impersonation cases/ malpractice will be debarred for life.
8. Please hand over the Answer Sheet (OMR Sheet) Invigilator/ Examinar before leaving the examination hall.

नोट : इस पुस्तिका की सील तब तक न खोलें जब तक कहा न जाए।

Auth. Sign. Sign. of Examinar

GENERAL KNOWLEDGE

1. गायत्री मंत्र किस ग्रंथ में से लिया गया है?
(A) ऋग्वेद (B) सामवेद
(C) यजुर्वेद (D) अथर्वेद

2. निम्न में से किस खिलाड़ी का सम्बन्ध बैडमिंटन से है?
(A) दीपा करमाकर (B) सीमा पुनियां
(C) पी.कश्यप (D) अरपिंदर

3. क्रिकेट खेल की शुरूआत किस देश में हुई ?
(A) इंग्लैड (B) ऑस्ट्रेलिया
(C) भारत (D) वेस्टइण्डीज

4. वर्तमान में भारतीय अनुसूची में कितनी अनुसूचियां है?
(A) 8 (B) 10
(D) 12 (D) 14

5. ट्रैफिक नियमानुसार कौन सा सिपाही आगे से यातायात रोकने का संकेत दे रहा है?
(A) 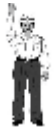 (B) 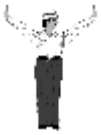
(C) 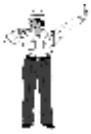 (D) 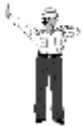

6. एक राष्ट्रीय राजमार्ग पर बस -ट्रक की अधिकतम गति सीमा क्या होनी चाहिए ?
(A) 90 किलो० मी०/ घण्टा (B) 70 किलो० मी०/ घण्टा
(C) 65 किलो० मी०/ घण्टा (D) 45 किलो० मी०/ घण्टा

7. हिमाचल प्रदेश को राज्य का दर्जा प्रदान किया गया?
(A) 1956 में (B) 1967 में
(C) 1971 में (D) 1975 में

8. भारत के राष्ट्रपति निर्वाचित होने की न्यूनतम आयु सीमा कितनी है?
(A) 25 वर्ष (B) 30 वर्ष
(C) 35 वर्ष (D) 40 वर्ष

9. भारत के प्रधानमंत्री -
(A) नियुक्त होते हैं (B) निर्वाचित होते हैं
(C) मनोनित होते हैं (D) चयनित होते हैं

10. निम्न में से किस राज्य का अपना संविधान है?
(A) मेघालय (B) गोवा
(C) जम्मू -कश्मीर (D) असम

11. भारत की राष्ट्रीय आय में सर्वाधिक योगदान है-
(A) कृषि क्षेत्र का (B) विनिर्माण का
(C) व्यापार क्षेत्र का (D) बैकिंग क्षेत्र का

12. भारत किसका आयात नही करता?
(A) लौह अयस्क (B) पेट्रोलियम
(C) मशीनरी (D) सोना

1. **Gayatri Mantra is taken from-**
(A) Rigveda (B) Samveda
(C) yajurveda (D) Arthveda

2. **Which Player is associated with bedminton?**
(A) Deepa Karmakar (B) Seema Punia
(C) P. Kashyap (D) Arpinder

3. **'Cricket' game was started from which country ?**
(A) England (B) Australia
(C) India (D) Westindies

4. **How many catalogues are in Present Indian catalogue.**
(A) 8 (B) 10
(D) 12 (D) 14

5. **Which picture is related to stopping the front vehicles ?**
(A) 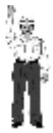 (B) 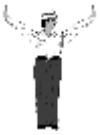
(C) 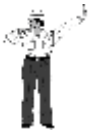 (D) 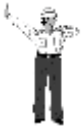

6. **Maximum speed of a bus-Truck on National Highway-**
(A) 90 Km/ph (B) 70 Km/ph
(C) 65 Km/ph (D) 45 Km/ph

7. **When did Himachal Pradesh become a state?**
(A) In1956 (B) In1967
(C) In1971 (D) In1975

8. **Minimum age for a president to be elected in India is-**
(A) 25 Years (B) 30 Years
(C) 35 Years (D) 40 Years

9. **Prime minister of India is-**
(A) appointed (B) elected
(C) selected (D) nominated

10. **Which state has its own constitution?**
(A) Meghalaya (B) Goa
(C) Jammu-Kashmir (D) Assam

11. **Biggest contribution in Indian National Income is of-**
(A) Agriculture (B) Construction
(C) Trade (D) Banking

12. **Which is not imported by India?**
(A) Iron (B) Petroleum
(C) Machinery (D) Gold

13. भारत में वित्तीय वर्ष कब प्रारम्भ होता है?
(A) 1 जनवरी से (B) 1 मार्च से
(C) 1 अप्रैल से (D) 1 दिसम्बर से

14. कौन-सा ग्रह सबसे तीव्र गति से सूर्य के चक्कर लगाता है?
(A) बुद्ध (B) पृथ्वी
(C) बृहस्पति (D) शनि

15. लक्ष्यद्वीप में द्वीपों की संख्या कितनी है?
(A) 26 (B) 36
(C) 37 (D) 43

16. ईटानगर का सम्बन्ध..... से है।
(A) गोवा (B) मेघालय
(C) अरूणाचल प्रदेश (D) झारखंड

17. भारत के संविधान का पितामह किसे कहा जाता है?
(A) डॉ० बी.आर. अम्बेडकर (B) जे. एल. नेहरू
(C) सरदार पटेल (D) महात्मा गांधी

18. भारत में कितने राज्य तट रेखा से लगे हैं?
(A) 7 (B) 8
(C) 9 (D) 10

19. क्षेत्रफल के क्रम में भारत के तीन बड़े राज्य हैं-
(A) राजस्थान, महाराष्ट्र, मध्य प्रदेश
(B) राजस्थान, मध्य प्रदेश, महाराष्ट्र
(C) महाराष्ट्र, राजस्थान, मध्यप्रदेश
(D) मध्य प्रदेश, महाराष्ट्र, राजस्थान

20. भारत के किस उद्योग में सर्वाधिक लोग कार्यरत है?
(A) जूट उद्योग में (B) लौह-इस्पात उद्योग में
(C) कपड़ा उद्योग में (D) चीनी उद्योग में

21. विश्व की विशालतम सड़क प्रणालियों में भारत का स्थान है-
(A) द्वितीय (B) तृतीय
(C) चतुर्थ (D) प्रथम

22. भारत में पहली बार जनगणना कब हुई थी ?
(A) 1861ई० में (B) 1872 ई० में
(C) 1881 ई० में (D) 1882 ई० में

23. जनसंख्या की दृष्टि से भारत का सबसे छोटा केन्द्र शासित प्रदेश है-
• (A) दमन और दीव (B) अंडमान निकोबार
(C) दादरा नगर हवेली (D) लक्षद्वीप

24. 'गुड फ्राइडे' किस दिन मनाया जाता है?
(A) बड़ा दिन होने के कारण (B) ईसा मसीह का शहीदी दिवस
(C) ईसा मसीह का जन्मदिवस (D) छोटा दिन होने के कारण

13. When does financial year start in India?
(A) 1st January (B) 1st March
(C) 1st April (D) 1st December

14. Which planet revolves at highest speed?
(A) Mercury (B) Earth
(C) Saturn (D) Jupiter

15. Number of islands in Lakshyadweep are?
(A) 26 (B) 36
(C) 37 (D) 43

16. Itanagar is associated with-
(A) Goa (B) Meghalya
(C) Arunachal pradesh (D) Jharkhand

17. Who is called the father of Indian Constitution?
(A)Dr. B.R. Ambedkar (B) J.L. Nehru
(C) Sardar Patel (D) Mahatma Gandhi

18. How many states of India are situated at coast?
(A) 7 (B) 8
(C) 9 (D) 10

19. India's biggest states on the bases of area are.
(A) Rajsthan, Maharashtra, Madhya Pradesh
(B) Rajsthan, Madhya Pradesh, Maharashtra
(C) Maharashtra , Rajsthan, Madhya Pradesh,
(D) Madhya Pradesh, Maharashtra , Rajsthan,

20. Which industry has employed maximum no. of workers?
(A) Jute Industry (B) Iron Industry
(C) Textile Industry (D) Sugar Industry

21. At which position India stands in "Road System' in the world.
(A) 2nd (B) 3rd
(C) 4th (D) 1st

22. When did census take place first time in India?
(A) In1861 (B) In 1872
(C) In1881 (D) In1882

23. Which is the smallest union territory of India according to population?
(A) Daman & Deev (B) Andeman Nicobar
(C) Dadra nagar haweli (D) Lakshyadweep

24. Good Friday is Celebrated for-
(A) For longest day
(B) Martyrs day & Jesus
(C) Birthday of Jesus of Smallest day
(D) For Smallest day

25. कार्यक्षेत्र के आधार पर निम्न चित्रों मे कौन सा चित्र दूसरों से भिन्न है?

(A) 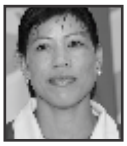
(B) 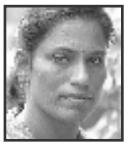
(C) 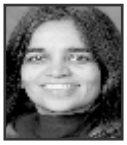
(D) 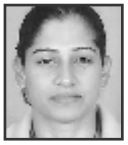

26. निम्न में से कौन से ध्वज (झण्डा) का सम्बन्ध चीन से है?

(A) 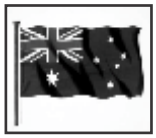
(B) 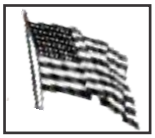
(C) 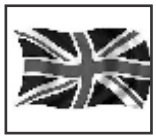
(D) 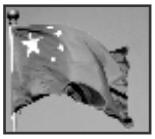

27. बिहार का प्रमुख त्यौहार कौन-सा है?
(A) वैशाखी (B) ओणम्
(C) पोगंल (D) छठ

28. केरल की राजकीय भाषा कौन-सी है?
(A) कन्नड (B) तमिल
(C) मलयालम (D) तेलगु

29. प्रकाश का अधिकतम वेग किसमें होता है?
(A) हीरे में (B) निर्वात में
(C) पानी में (D) कांच में

30. प्रकाश संश्लेषण होता है-
(A) रात्रि में (B) दिन में
(C) उपरोक्त दोनों (D) इनमें से कोई नहीं

31. चीनी उत्पादन में भारत का विश्व मे कौन-सा स्थान है?
(A) प्रथम (B) द्वितीय
(C) तृतीय (D) इनमें से कोई नहीं

32. न्यूट्रॉन की खोज किसने की-
(A) रदरफोर्ड (B) थॉमसन
(C) चैडविक (D) न्यूटन

33. भारत में चंदन की लकड़ी के लिए प्रसिद्ध राज्य कौन -सा है?
(A) असम (B) केरल
(C) कर्नाटक (D)पश्चिम बंगाल

34. शेरशाह सूरी का मकबरा कहां स्थित है?
(A) दिल्ली (B) आगरा
(C) सासाराम (D)लाहौर

25. **Which is the diffrent picture among these according to the work area?**

(A) 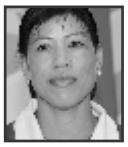
(B) 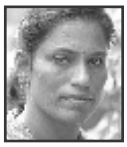
(C) 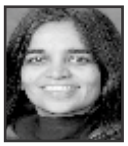
(D) 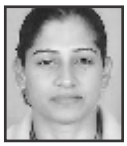

26. **Which flag in associated with China ?**

(A) 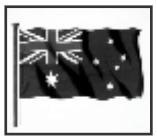
(B) 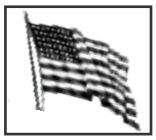
(C) 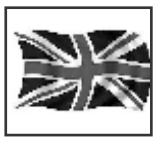
(D) 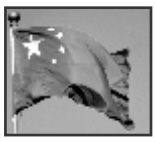

27. **Famous Festival of Bihar is-**
(A) Vaishakhi (B) Onam
(C) Pongal (D) chhat

28. **Official Language of Kerala is-**
(A) Kannad (B) Tamil
(C) Malyalam (D) Telugu

29. **Light travels at highest speed -**
(A) in diamond (B) in vaccuum
(C) in water (D) in lead

30. **Photo synthesis occurs during-**
(A) night (B) day
(C) Both a and b (D) None of these

31. **What is the position of India in the world in sugar production?**
(A) 1st (B) 2nd
(C) 3rd (D) None of these

32. **Who discovered Nutron?**
(A) Ruthreford (B) Thomson
(C) Chadwik (D) Newton

33. **Which State of India is famous for Sandal wood ?**
(A) Assam (B) Kerala
(C) Karnataka (D) West Bengal

34. **Where is the mosque of Shershah Suri is situated ?**
(A) Delhi (B) Agra
(C) Sasaram (D) Lahore

35. भारत की सर्वाधिक महत्वपूर्ण मिट्टी कौन-सी है -
(A) जलोढ़ मिट्टी (B) काली मिट्टी
(C) लाल मिट्टी (D) लैटेराइट मिट्टी

35- Which is the most important soil of India?
(A) Alluvial soil (B) Black soil
(C) Red soil (D) Laterite soil

हिन्दी

36. 'पाठशाला' शब्द किस वर्ग का है?
(A) यौगिक (B) रूढ़ि
(C) योगरूढ़ (D) इनमें से कोई नहीं

37. व्याकरण की दृष्टि से 'सौन्दर्य' क्या है?
(A) विशेषण (B) संज्ञा
(C) सर्वनाम (D) इनमें से कोई नहीं

38. निम्न शब्दों में से कौन-सा शब्द अविकारी है?
(A) घोड़ा (B) आजकल
(C) संकेत (D) नदी

39. 'ज्ञ' का सन्धि विच्छेद होगा-
(A) ज्+ण्+अ (B)ज्ञ्+ञ्+अ
(C) ज्+ञ्+अ (D) ज्ञ्+अ

40. निम्न में से कौन सा शब्द तत्सम् नहीं है।
(A) दुग्ध (B)चूर्ण
(C) क्षेत्र (C) माता

41. जिनके उच्चारण में फेफड़ों से निकलने वाली वायु गर्म होती है, वे कहलाते हैं-
(A) हस्व स्वर (B) दीर्घ स्वर
(C) अन्तस्थ व्यंजन (D) उष्म व्यंजन

42. 'दूसरों पर उपकार करने वाला' के लिए वाक्यांश का एक शब्द है-
(A) उपकारी (B) समाजसेवक
(C) परोपकारी (C) कृतज्ञ

43. जो किसी का पक्ष न ले, के लिए वाक्याशं का एक शब्द है-
(A) निष्पक्ष (B) तटस्थ
(C) अपक्षधर (D) आदर्श

44. करूण रस का स्थायी भाव क्या है?
(A) क्रोध (B) भय
(C) जुगुप्सा (D) शोक

45. मुख्यत: छंद के कितने भेद हैं?
(A) 2 (B) 3
(C) 4 (D) 8

46. *शेर की तरह दहाड़ने वाले तुम आज डर क्यों रहे हो*, रेखाकिंत पदबंध है-
(A) सर्वनाम पदबंध (B) विशेषण पदबंध
(C) संज्ञा पदबंध (D) क्रिया पदबंध

47. उनका मकान किस गली में है, यहां 'उनका' व्याकरण की दृष्टि से क्या है?
(A) बहुवचन (B) संज्ञा
(C) विशेषण (D) सर्वनाम

48. निम्न में से 'कुमारी' शब्द का पर्यायवाची नहीं है-
(A) सुषमा (B) कन्या
(C) अनूदा (D) अविवाहिता

49. जो वर्ण का आधार लिए बिना नही बोले जा सकते, वे होते हैं-
(A) महाप्राण (B) अनुतान
(C) अयोगवाह (D) अल्पप्राण

50. 'सांप का बच्चा' मुहावरे का अर्थ होगा?
(A) जहरीला (B) दुश्मन
(C) स्वभाव से दुष्ट (D) तेज गति से भागने वाला

51. दो शब्दों के मेल से बने शब्द, क्या कहलाते हैं?
(A) यौगिक (B) योगरूढ़
(C) विकारी (D) अविकारी

52. उद्गम के आधार पर शब्द के कितने भेद हैं?
(A) 2 (B) 3
(C) 4 (D) 5

53. सार्थक ध्वनि के समूह को कहते हैं-
(A) पद (B) शब्द
(C) कारक (D) क्रिया

54. जिस विशेषण से संज्ञा या सर्वनाम के माप तोल की विशेषता का पता चले, कहलाता है।
(A) सार्वनामिक विशेषण (B) संख्यावाचक विशेषण
(C) परिमाणवाचक विशेषण (D) गुणवाचक विशेषण

55. मुख्य रूप से क्रिया के कितने भेद हैं ?
(A) 2 (B) 3
(C) 4 (D) 5

56. 'दीपक आज दिल्ली गया और श्याम तक लौट आया' वाक्य है-
(A) सरल वाक्य (B) संयुक्त वाक्य
(C) मिश्रित वाक्य (D) इनमें से कोई नहीं

57. सार्थक शब्दों के समूह को .....कहते हैं।
(A) वर्ण (B) शब्द
(C) वाक्य (D) संज्ञा

58. दो या दो से अधिक धातुओं के मेल से बनी क्रिया को क्या कहते है-
(A) सकर्मक क्रिया (B) अकर्मक क्रिया
(C) प्रेरणार्थक क्रिया (D) संयुक्त क्रिया

59. 'सुवरन को ढूंढ़त फिरत कवि व्याभिचारी चोर' में प्रयुक्त अंलकार है-
(A) अनुप्रास (B) उपमा
(C) यमक (D) श्लेष

60. निम्न मे से मुर्धन्य वर्ण कौन सा है?
(A) च (B) प
(C) ष (D) स

ENGLISH

❖ **Read the following passage and answer the questions given at the end :**

Nationalism, of course, is a curious phenomenon which at a certain stage in a country's history gives life, growth and unity but, at the same time, it has a tendency to limit one, because one thinks of one's country as something different from the rest of world.

One's perceptive changes and one's continuously thinking of one's own struggles and virtues and failing to the exclusion of other thoughts.

The result is that the same nationalism which is the symbol of growth for people becomes a symbol of the cessation of that growth in mind. Nationalism, when it becomes successful sometimes goes on spreading in an aggressive way and becomes a danger internationally. Whatever line of thought you follow, you arrive at the conclusion that some kind of balance must be found. Otherwise something that was good can turn into evil. Culture, which is essentially good, become not only static but aggressive and something that breeds conflict and hatred when looked at from a wrong point of view. How are you find a balance, I don't know. Apart from the political and economic problems of the age , perhaps, that is the greatest problem today because behind it there is tremendous search for something which it cannot found. We turn to economic theories because they have an undoubted importence. It is fully to talk of culture or even of God, when human beings starve and die. Before one can talk about anything else one must provide the normal essentials of life to human beings. That is where economies comes in. Human beings today are not in mood to tolerate this suffering and starvation and inquality when they see that the burden is not equally shared. Others profit while they only bear the burden.

61. **The greatest problem in the middle of the passage refers to the question**
(A) how to mitigate hardship to human beings
(B) how to contain the dangers of aggressive nationalism.
(C) how to share the economic burden equally
(D) how to curb international hatred

62. **Negative national feeling can make a nation**
(A) selfish (B) self-centred
(C) indifferent (D) dangerous

63. **Suitable title for this passage can be**
(A) Nationalism breeds unity
(B) Nationalism - a road to world unity
(C) Nationalism is not enough
(D) Nationalism and national problems

64. **'Others' in the last sentence refers to**
(A) other people
(B) other nations
(C) other communities
(D) other neighbours

65. **Aggressive nationalism**
(A) breeds threat to international relations
(B) leads to stunted growth
(C) endangers national unity
(D) isolates a country

❖ **Fill in the blanks in the following sentences with suitable articles :**

66. **The train is running at eighty miles.....hour.**
(A) a (B) an
(C) the (D) None of these

67. **Udaipur is.....venice of india.**
(A) an (B) the
(C) a (D) None of these

68. **Ram is such.....person that everybody likes him.**
(A) an (B) the
(C) a (D) None

❖ **Fill in the blanks with appropriate modals.**

69. Two years ago two oak trees.....be here.
(A) used to (B) ought to
(C) can (D) could

70. .....you like to take a cup of tea?
(A) shall (B) Should
(C) Will (D) Would

71. He told me that in near future he..... start a business.
(A) might (B) should
(C) can (D) would

❖ **Fill in the blanks choosing the correct form of non - finite verb given below in alternative choice.**

72. Don't forget.....off the light before going to bed.?
(A) to switch (B) switching
(C) switched (D) None

73. Would you mind.....a little?
(A) move (B) moving
(C) moved (D) To move

74. We left without anyone's ..... .
(A) know (B) To Know
(C) known (D) knowing

❖ **Choose the correct indirect speech of the sentence given below :**

75. He said ," I am unwell."
(A) He said that he is unwell .
(B) He said that he will unwell.
(C) He said that he was unwell.
(D) He said that I was unwell.

76. He shouted , ' Let me go ."
(A) He offered to them to let him go.
(B) He Proposed they that should let him go.
(C)He requested to be allowed to go.
(D) He Should to them to let him to go.

❖ **In each of the following questions, choose the correctly spelt word.**

77. (A) Vetarinary (B) Veteninary
(C) Vetinary (D) Veterinary

78. (A) Pessenger (B) Passenger
(C) Pasanger (D) Pesanger

❖ **Choose the correct synonems of the given words.**

79. **ATTEMPT**
(A) serve (B) explore
(C) try (D) explain

80. **CORPULENT**
(A) lean (B) gaunt
(C) emaciated (D) obese

81. **BRIEF**
(A) limited (B) small
(C) little (D) short

❖ **Fill in the blanks with suitable determiners :**

82. Since there were .....boys in the class,the teacher went back.
(A) a little (B) little
(C) few (D)a few

83. I have .....money in the bank which is not going to be enough.
(A) a little (B) little
(C) few (D) a few

❖ **Change the voice of the following Question :**

84. Give the order-
(A) The order should be given
(B) Let the order be given
(C) The order you should give.
(D) Let yourself give the order.

85. All friends laughed at him-
(A) He had been laughed by all his friends.
(B) He had been laughed at by all his friends.
(C) He was being laughed at by all his friends.
(D) He was laughed at by all his friends.

COMPUTER

86. पेन ड्राईव को कम्प्यूटर से जोड़ने के लिए प्रयोग होता है-
(A) पैरेलल पोर्ट **(B)** यू.एस.बी.पोर्ट
(C) नेटर्वक **(D)** सिरियल पोर्ट

87 प्रिंटर किस प्रकार का डिवाईस होता है?
(A) प्रोसेसिंग **(B)** वर्ड प्रोसेसिंग
(C) आउटपुट **(D)** इनपुट

88 कम्प्यूटर का कौन-सा भाग अनिवार्य नहीं है?
(A) रैम **(B)** माऊस
(C) स्कैनर **(D)** मॉनीटर

89 स्टोरेज डिवाईस में मैन फोल्डर को क्या कहते है-
(A) रूट डायरेक्टरी **(B)** प्लेट फॉर्म
(C) इटंरफेस **(D)** होम पेज

90. वेब पेज की भाषा होती है-
(A) पास्कल **(B)** HTML
(C) अंग्रेजी **(D)** इनमें से कोई नहीं

86- **What is used to (Connect) Pendrive to Computer?**
(A) Parallel port **(B)** USB port
(C) Network **(D)** Serial port

87. **Which kind of device is printer?**
(A) Processing **(B)**Word processing
(C) Out put **(D)** Input

88. **Which part of Computer is not important ?**
(A) Ram **(B)** Mouse
(C) Scanner **(D)** Monitor

89. **In storage device, main folder is called .**
(A) Root directory **(B)** Plat form
(C) interface **(D)** Homepage form

90. **Language of Web Page is -**
(A) Pascal **(B)** HTML
(C) English **(D)** None of these

MANTEL ABILITY

❖ निम्न चार में से तीन किसी न किसी प्रकार से अपने समूह का निर्माण करते हैं, आप बतांए इन चार में से कौन सा भिन्न है?

91. **(A)** दिल्ली **(B)** चण्डीगढ़ **(C)** पांडिचेरी **(D)** लखनऊ

92. **(A)** ACE **(B)** FHJ **(C)** WUS **(D)** PRT

❖ नीचे दिये गये विकल्पों में जो सम्बन्ध एक का दूसरे से है, वही सम्बन्ध तीसरे का चौथे विकल्प (?) से है। सही विकल्प चुनें-

93. भारत : नरेन्द्र मोदी : : अमेरिका : ?
(A) नवाज शरीफ (B) बराक ओबामा
(C) डेविड कैमरन (D) विलियम क्लिंटन

94. **ABCD : DCBA : : PQRS : ?**
(A) RSPQ **(B)** SRPQ **(C)** QPRS **(D)** SRQP

95. यदि किसी माह की 30 तारीख को पांचवां शनिवार है , तो उस माह का प्रथम दिन कौन सा होगा ?
(A) बृहस्पतिवार (B) शुक्रवार
(C) रविवार (D) सोमवार

❖ निम्नलिखित आकृतियों में से प्रश्न आकृति का एक भाग अपूर्ण है ,उत्तर आकृतियों में से ऐसी आकृति का चयन करें , जो प्रश्न आकृति को पूर्ण करती हो।

96.

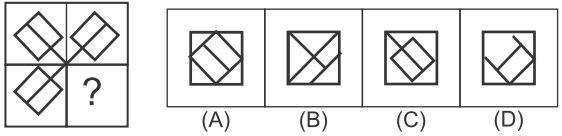

प्रश्न आकृति उत्तर आकृतियां

97.

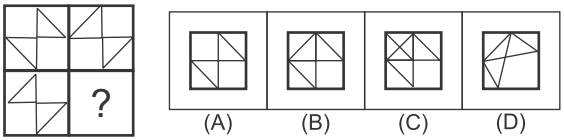

प्रश्न आकृति उत्तर आकृतियां

98.

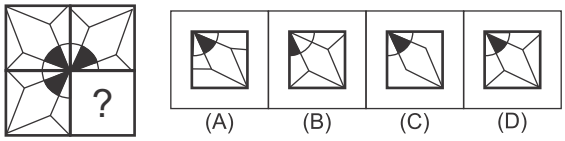

प्रश्न आकृति उत्तर आकृतियां

99.

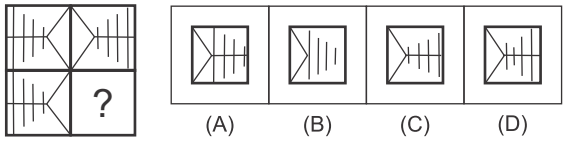

प्रश्न आकृति उत्तर आकृतियां

100.

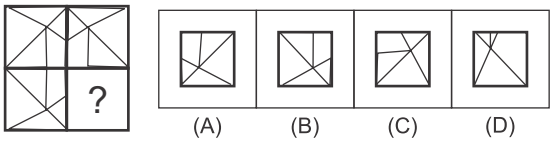

प्रश्न आकृति उत्तर आकृतियां

❖ **Which of the following is not related to other ?**

91. **(A)** Delhi **(B)** Chandigarh **(C)** Pondicheri **(D)** Lucknow

92. **(A)** ACE **(B)** FHJ **(C)** WUS **(D)** PRT

❖ **In the given options in question no. 93,94 first is associated in same way, the same is in case of third to fourth. Select right option.**

93. **India : Narendra Modi : : America : ?**
(A) Nawaj Sharif (B) Barrak Obama
(C) Devid Kaimran (D) William Clinton

94. **ABCD : DCBA : : PQRS : ?**
(A) RSPQ **(B)** SRPQ **(C)** QPRS **(D)** SRQP

95. **If it is fifth Saturday on 30th of month then what will be first day of that month?**
(A) Thursday (B) Friday
(C) Sunday (D) Monday

❖ **One part of the given figures is missing, find the correct one from the answer options.**

96.

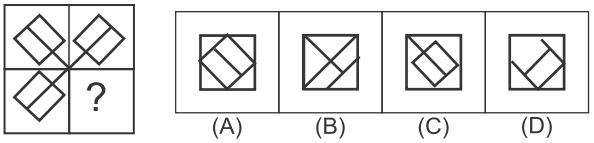

Question Figure **Answer Figure**

97.

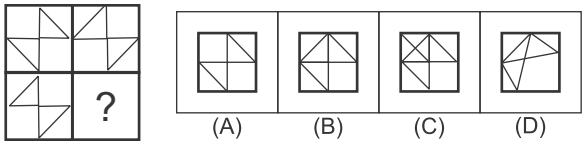

Question Figure **Answer Figure**

98.

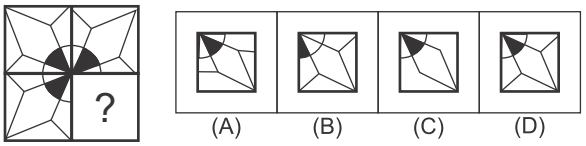

Question Figure **Answer Figure**

99.

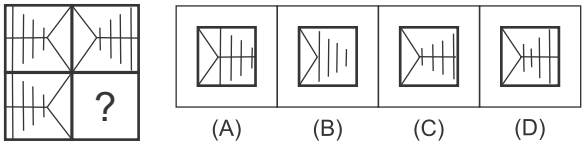

Question Figure **Answer Figure**

100.

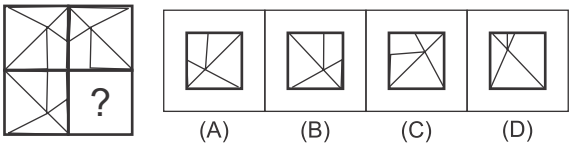

Question Figure **Answer Figure**

Rough Work / रफ कार्य

Rough Work / रफ कार्य

MANNER IN WHICH ANSWERS ARE TO BE GIVEN / उत्तर देने की विधि

निर्देश : प्रत्येक प्रश्न अथवा प्रत्येक अधूरे कथन के बाद चार उत्तर अथवा पूरक कथन-सुझाए गए हैं। प्रत्येक दशा में आपको किसी एक को चुनना है जो प्रश्न का सही उत्तर दे अथवा कथन को पूरा करे और आपको उत्तर-पत्रिका में उपयुक्त अण्डाकार खाने A, B, C, या D को काले/नीले बॉल-पॉइंट पेन से काला/ नीला ( ) करना अनिवार्य है।

उदाहरण :

प्रश्न सं. '1' निम्न में से कौन-सी वस्तु लकड़ी से नहीं बनती है?

(A) मेज (B) बैट (C) बैल्ट (D) दरवाजा

स्पष्टीकरण : उपरोक्त उदाहरण में चार विकल्पों में से सही विकल्प बैल्ट है। इसलिए प्रशन सं. '1' का सही उत्तर 'C' विकल्प होगा। जिसे उत्तर पुस्तिका में दिये गए कॉलम 'C' के अण्डाकार खाने को काले/नीले बॉल पॉइंट पेन से काला/नीला करके उत्तर नीचे बताई गई विधि के अनुसार दिया जाना है।

उदाहरण :

प्रश्न सं. '1' निम्न में से कौन-सी वस्तु लकड़ी से नहीं बनती है?

(A) (B) ● (D)

प्रत्येक प्रश्न का केवल एक ही सही उत्तर है। आपको समुचित कॉलम अर्थात A,B, C या D के अण्डाकार खाने को काला/नीला ( ) करना है। यदि आप किसी प्रश्न के सामने एक से अधिक अण्डाकार खाने को भरेंगे ( ) तो आपका उत्तर गलत माना जाएगा। यदि आप किसी उत्तर को रद्द करना चाहते हैं तो आप उत्तर-पत्रिका के उस अण्डाकार खाने से काले/नीले निशान को पूरी तरह से मिटा दें और तब बदले हुए उत्तर के लिए अण्डाकार खाने को काला/नीला कर दें।

1. इस प्रश्न-पुस्तिका के अन्दर आपको उत्तर अंकित नहीं करने हैं। सभी उत्तर केवल OMR Sheet/ उत्तर पत्रिका में ही दें।
2. प्रश्नों के उत्तर देने से पहले आप इस पुस्तिका की जाँच करके देख लें कि इसमें पूरे पृष्ठ हैं तथा कोई पृष्ठ कम या दोबारा तो नहीं आ गया है। यदि आप इस पुस्तिका में कोई त्रुटि पाएँ, तो तत्काल इसके बदले दूसरी पुस्तिका ले लें।
3. किसी भी रोजगार परक या अन्य प्रतियोगी परीक्षाओं की तरह ही एन.बी.टी.एस.ई./एच.बी.टी.एस.ई. परीक्षा में भी परीक्षा केन्द्रों में मोबाईल फोन तथा बेतार संचार साधन पूरी तरह निषिद्ध हैं। उम्मीदवारों को उनके अपने हित में सलाह दी जाती है कि मोबाईल फोन या किसी अन्य बेतार साधन को स्विच ऑफ करके भी अपने पास न रखें। इस प्रावधान का अनुपालन न करने पर परीक्षा में अनुचित उपायों का प्रयोग माना जाएगा और उनके विरूद्ध कारवाई की जाएगी, उनकी उपस्थिति रद्द कर देने सहित।"

Directions : Each question or incomplete statement is followed by four alternative suggested answers or compleions. In each case, you are required to select the one that correctly answers the questions or completes the statement and blacken [ ] appropriate oval A,B,C or D by **Black/Blue Ball-point pen** against the question concerned in the Answer-Sheet.

Example :

Question No. '1'- Which one is not formed by wood ?

(A) Table (B) Bat (C) Belt (D) Door

Explanation : In the above example, the correct answer is 'Belt' and this answer has been suggested at 'C'. Accordingly, the answer is to be indicated by blackening the oval by Black/Blue Ball-point Pen in column 'C' against Question No. (1) in the manner indicated below :

Question No. '1'- Which one is not formed by wood ?

(A) (B) ● (D)

There is only one correct answer to each question. You should blacken ( ) the oval of the appropriate column, viz., A, B, C or D. If you blacken ( ) more than one oval against any one question, the answer will be reated as wrong. If you wish to cancel any answer, you should completely erase that black mark in the oval in the OMR-Sheet, and then blacken the oval of revised response.

1. You are NOT required to mark your answers in this Booklet. All answers must be indicated in the OMR-Sheet only.
2. Before you start to answer the questions you must check up this booklet and ensure that it contains all the pages and see that no page is missing or repeated. If you find any defect in this booklet, you must get it replaced immediately.
3. "Mobile phones and wireless communication devices are completely banned in the examination halls/rooms. Candidates are advised not to keep mobile phones/any other wireless communication devices to keep mobile phones/any other wireless communication devices which them even switching it off, in their own interest. Falling to comply with this provision will be considered as using unfair means in the examination and action will be taken against them including cancellation of their candidature."

DO NOT OPEN THE SEAL OF THE BOOKLET UNTIL YOU ARE TOLD TO DO SO.

RAAH 012345678112